## ★★ Du français au langage mathématiques

Compléter le tableau suivant :

| Phrase | Phrase codée | Figure |
|---|---|---|
| | Tracer [IT] | 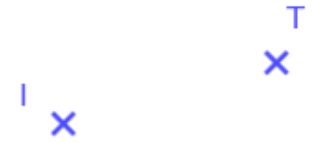 |
| | | 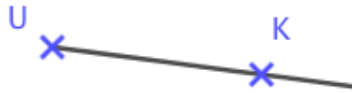 |
| Tracer la droite passant par les points K et P | | 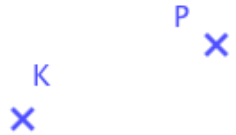 |
| | | 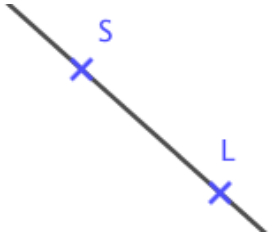 |
| Tracer le segment d'extrémités V et K | | 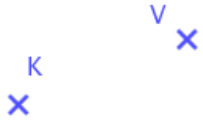 |

| Phrase | Phrase codée | Figure |
|---|---|---|
| | Tracer [LU) | 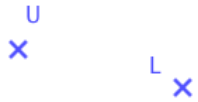 |
| | | 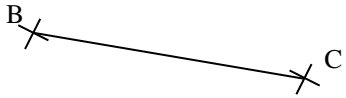 |
| Tracer la demi-droite d'origine S et passant par T | | 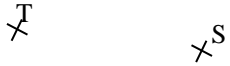 |
| | Tracer (AP) | 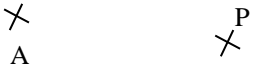 |
| A n'appartient pas au segment d'extrémités G et M | | |
| | K ∈ (VS) | |